Kursprov, vårterminen 2012

Matematik

Bedömningsanvisningar

för samtliga skriftliga provdelar

1c

Prov som återanvänds omfattas av sekretess enligt
17 kap. 4 § offentlighets- och sekretesslagen.
Detta prov återanvänds t.o.m. 2012-06-30.

Skolverket

Innehåll

Inledning 5

Bedömningsanvisningar 5
- Allmänna bedömningsanvisningar 6
- Bedömningsanvisningar Del I 7
- Bedömningsanvisningar Del II 9
- Bedömningsanvisningar Del III 10
- Bedömda elevarbeten Del I 12
  - Bedömda elevarbeten till uppgift 10 12
  - Bedömda elevarbeten till uppgift 12 13
- Bedömda elevarbeten Del II 14
  - Bedömda elevarbeten till uppgift 14 14
- Bedömda elevarbeten Del III 26
  - Bedömda elevarbeten till uppgift 17 26
  - Bedömda elevarbeten till uppgift 19 27
  - Bedömda elevarbeten till uppgift 20 28
  - Bedömda elevarbeten till uppgift 21 29
  - Bedömda elevarbeten till uppgift 23c 30
  - Bedömda elevarbeten till uppgift 23d 31

Kravgränser 33

Insamling av provresultat för matematik kurs 1c 34

Provsammanställning – Kunskapskrav 35
Provsammanställning – Centralt innehåll 36
Provprofil 37

Inledning

Skolverket har uppdragit åt PRIM-gruppen vid Stockholms universitet att ansvara för konstruktion och resultatanalys av nationella kursprov i matematik kurs 1 för den gymnasiala utbildningen.

Kursprov består av en muntlig del och tre skriftliga delar. Den muntliga delen (uppgift, genomförande samt bedömning) finns i ett separat häfte. De skriftliga delarna är uppdelade på Del I, Del II och Del III. Provtiden för Del I +Del II är 90 minuter och för Del III är provtiden 120 minuter.

Kravgränser för provbetygen E, D, C, B och A ges för kursprovet som helhet.

Bedömningsanvisningar

Bedömningen ska göras med olika kvalitativa förmågepoäng, E-, C- och A-poäng som märkts med den förmåga som främst kan visas. Vi har bedömt uppgiftens innehåll och elevlösningarnas kvalitet utifrån ämnesplanen och kunskapskraven. De olika uppgifterna har kategoriserats och olika lösningar till dessa har analyserats. Sedan har svaret, lösningen eller dellösningen poängsatts med kvalitativa förmågepoäng.

I provhäftena visas endast nivån på poängen. Till exempel innebär (1/2/3) att uppgiften kan ge högst 1 E-poäng, 2 C-poäng och 3 A-poäng.

I bedömningsanvisningarna anges vad som krävs för varje poäng. Poängen anges med både nivån och med den förmåga som främst kan visas. Till exempel innebär $+E_P$ en poäng som svarar mot kunskapskravet för betyget E för procedurförmågan och $+A_R$ en poäng som svarar mot kunskapskravet för betyget A för resonemangsförmågan. I några av uppgifterna har vi ansett det lämpligt att ange bedömningsanvisningarna i matrisform (muntlig del och uppgift 14) då progressionen i förmågorna då framgår tydligare.

I slutet av dessa bedömningsanvisningar, sid 35 och 36, finns provsammanställningar som visar vilka förmågor, kunskapskrav och centralt innehåll som respektive uppgift prövar. På sid 37 finns även en provprofil där samtliga kvalitativa förmågepoäng finns markerade. Denna profil ger en god bild över elevens förmågespridning på provet och ger därför stöd för betygssättningen. Den är också bra att använda för att ge återkoppling av provresultatet till eleven.

Dokument med provkonstruktörernas uppdelning och numrering av kunskapskrav och centralt innehåll finns på www.prim-gruppen.se.

Mer information om bedömningen av förmågor finns i det gröna häftet med lärarinformation.

Allmänna bedömningsanvisningar

Positiv bedömning
Elevernas lösningar ska bedömas med högst det antal poäng som anges i bedömningsanvisningarna. Utgångspunkten är att eleverna ska få poäng för lösningens förtjänster och inte poängavdrag för fel och brister. Det går då att ge delpoäng för en lösning som visar att en elev kommit en bit på väg.

Uppgifter där endast svar krävs
För uppgifter av kortsvarstyp, där endast svar krävs, finns exempel på godtagbara svar i bedömningsanvisningarna. Endast svaret beaktas.

Uppgifter där fullständig redovisning fordras
Enbart svar utan motiveringar ger inga poäng. För full poäng krävs korrekt redovisning med godtagbart svar eller slutsats. Redovisningen ska vara tillräckligt utförlig och uppställd på ett sådant sätt att tankegången lätt kan följas. Korrekt metod eller förklaring till hur uppgiften kan lösas ska ge delpoäng även om det därefter följer en felaktighet, t.ex. räknefel. Om eleven också slutför uppgiften korrekt ger det fler poäng.

Till de enskilda uppgifterna finns korrekta svar och bedömningsanvisningar för delpoäng.

Bedömningsanvisningar Del I

Del I består både av uppgifter där endast svar ska anges samt uppgifter som kräver redovisning. Till kortsvarsuppgifterna finns godtagbara svar och poäng som detta svar är värt.

Till uppgifter som kräver redovisning ska eleverna lämna fullständiga lösningar. För maxpoäng krävs klar och tydlig redovisning av korrekt tankegång med korrekt svar. Till de enskilda uppgifterna finns korrekta svar och bedömningsanvisningar för delpoäng.

Uppgift	Godtagbara svar	Poäng	
1.	**31** Korrekt svar.	**(1/0/0)** $+E_P$	
2.	$\frac{2}{9}$ Korrekt svar.	**(1/0/0)** $+E_P$	
3.	**20 % per år** Korrekt svar.	**(2/0/0)** $+E_B+E_M$	
4.	$x = 100$ Korrekt svar.	**(0/1/0)** $+C_P$	
5.	$2y$ Korrekt tecknat uttryck där a och b är utbytta mot respektive uttryck. Redovisning med korrekt svar.	**(1/1/0)** $+E_P$ $+C_P$	
6.	$1{,}5x - 2\,000$; $x + 0{,}5x - 2\,000$ Korrekt svar.	**(0/1/0)** $+C_M$	
7.	$x = 81$ Korrekt svar.	**(0/1/0)** $+C_P$	
8.	**(0,-2)** Korrekt svar.	**(0/1/0)** $+C_P$	
9.	**4** Korrekt svar.	**(0/0/2)** $+A_B+A_{PL}$	

10.	**10** Påbörjad lösning, t.ex. parallellförflyttat några vektorer. Korrekt bestämt ett absolutbelopp. Tydligt redovisad lösning. *Bedömda elevarbeten se sid 12.*	**(1/1/1)** $+E_P$ $+C_P$ $+A_K$	
11.	**101; 1,01· 10^2** Påbörjad lösning, t.ex. bryter ut 10^{100} eller skriver bråket som två termer. Lösning med korrekt svar.	**(0/1/1)** $+C_B$ $+A_P$	
12.	**”för vissa *x*-värden större än”** Korrekt svar med en knapphändig eller ofullständig motivering. Tydlig och fullständig motivering. *Bedömda elevarbeten se sid 13.*	**(0/1/1)** $+C_R$ $+A_{PL}$	
13. a)	**$y=145-x$; $y=180-x-35$** Godtagbart svar.	**(0/1/0)** $+C_B$	
b)	**$0° < y < 145°$; $y > 0°$ och $y < 145°$** Anger godtagbar värdemängd (**y är mellan 0° och 145° ; $0° \leq y \leq 145°$**). Anger korrekt värdemängd med symboler.	**(0/0/2)** $+A_B$ $+A_K$	

Bedömningsanvisningar Del II

Uppgift 14, bedömningsmatris, (4/4/3) *

FÖRMÅGOR	E	C	A
Begrepp			
Procedurer	Eleven bestämmer längd och bredd för minst två A-format. $+E_P$ Eleven markerar minst två av punkterna rätt i koordinatsystemet. $+E_P$		
Problemlösning	Eleven bestämmer antalet A6-ark. $+E_{PL}$	Eleven bestämmer A0-arkets area på ett godtagbart sätt, t.ex. genom att analysera längd och bredd eller jämföra med arean av ett A4-ark. $+C_{PL}$	Eleven använder symbolisk algebra, t.ex. anger formeln för den räta linjen. $+A_{PL}$
Matematiska modeller		Eleven redovisar på något sätt att förhållandet mellan längd och bredd för A-serien är konstant. $+C_M$	Eleven anger förhållandet mellan längd och bredd för A-serien, t.ex. ”längd:bredd = 1,4 gäller för alla i A-serien”. $+A_M$
Matematiska resonemang	Eleven drar enkla slutsatser om de angivna tidningarna, t.ex. ”tidningen TDB följer inte mönstret”. $+E_R$	Eleven drar välgrundade slutsatser om de angivna tidningarna utifrån modellen. $+C_R$	
Kommunikation		Eleven använder representationer med viss anpassning till syfte och situation i en strukturerad lösning som omfattar större delen av uppgiften. $+C_K$	Eleven använder matematiska symboler och andra representationer med god anpassning till syfte och situation i en välstrukturerad och fullständig lösning. $+A_K$

* För att underlätta bedömningen av diagrammet kan korrekta punkter på en OH-film vara en hjälp.

Bedömda elevarbeten se sid 14–25.

Bedömningsanvisningar Del III

Till så gott som alla uppgifter ska eleverna lämna fullständiga lösningar. Elevlösningarna ska bedömas med E-, C- och A-poäng. Positiv poängsättning ska tillämpas, dvs. eleverna ska få poäng för lösningarnas förtjänster och inte poängavdrag för deras brister. För de flesta uppgifterna gäller följande allmänna bedömningsanvisningar.

För maxpoäng krävs klar och tydlig redovisning av korrekt tankegång med korrekt svar.

Till de enskilda uppgifterna finns korrekta svar och bedömningsanvisningar för delpoäng.

Uppgift	Godtagbara svar	Poäng	
15. a)	1 Redovisning med korrekt svar.	(1/0/0) $+E_P$	
b)	0,9 (0,866); $\sqrt{\frac{3}{4}}$; (även negativa motsvarigheter, t.ex. – 0,9) Bestämt värdet av vinkel *v*. Korrekt svar. Korrekt behandling av vinklar och trigonometriska uttryck i redovisningen.	(1/2/0) $+E_P$ $+C_B$ $+C_K$	
16. a)	134 520 kr Redovisning med godtagbart svar.	(2/0/0) $+E_P+E_{PL}$	
b)	50,9 %; 51 % Påbörjad lösning, t.ex. korrekt beräknad ”årsränta” (6 850 kr). Redovisning med godtagbart svar.	(1/2/0) $+E_P$ $+C_B+C_{PL}$	
17.	1/6; 6/36; 17 %; 0,17 Visat olika sätt att få fram differensen tre eller visat utfallsrummet. Tydlig redovisning med korrekt svar. Bedömda elevarbeten se sid 26.	(1/2/0) $+E_P$ $+C_K$ $+C_P$	
18.	41,8°, 48,2° och 90°; 42°, 48° och 90° Påbörjad lösning, t.ex. tecknat en korrekt trigonometrisk ekvation. Lösning med godtagbar bestämning av båda vinklarna.	(0/3/0) $+C_{PL}$ $+C_P+C_K$	
19.	17 % Påbörjad lösning som innehåller en upprepad procentuell förändring. Lösning med godtagbart svar (även prövning). Använder en effektiv lösningsmetod, t.ex. kvadratroten ur 1,37. Bedömda elevarbeten se sid 27.	(1/1/1) $+E_B$ $+C_P$ $+A_P$	

20.	**2 520** Påbörjad lösning där alla faktorer ingår, dock utan att vara det minsta möjliga talet med motivering om varför några tal kan uteslutas. Redovisad korrekt lösning. *Bedömda elevarbeten se sid 28.*	**(1/1/2)** $+E_B$ $+C_B$ $+A_{PL}+A_R$	
21.	Beskrivning av Annas eller Eriks lösning. Tydlig analys av ett av lösningsförslagen. Tydlig analys av båda lösningsförslagen. *Bedömda elevarbeten se sid 29.*	**(1/1/1)** $+E_R$ $+C_R$ $+A_R$	
22. a)	**Svar i intervallen (5–15) kr och (81–89) kr** Godtagbart svar för ena lampan. Godtagbart svar för båda lamporna.	**(2/0/0)** $+E_B$ $+E_P$	
b)	**”Kostnad lågenergilampa 220 kr och nio glödlampor 810 kr”** **(Svar i intervallen (200–250) kr respektive (750–850) kr.)** Påbörjad lösning, t.ex. jämför livslängd hos en lågenergilampa med en glödlampa. Bestämmer kostnaden för flera glödlampor. Bestämmer förbrukningskostnaden för lågenergilampan. Tydlig redovisning med jämförelse av totala kostnaderna för lamporna.	**(1/1/2)** $+E_P$ $+C_P$ $+A_B$ $+A_K$	
23. a)	**6 månader** Redovisning med korrekt svar.	**(1/0/0)** $+E_{PL}$	
b)	**År 1433** Påbörjad lösning, t.ex. ersatt *M* med 2012 i formeln redovisad korrekt beräkning med korrekt svar (avrundat till hela år).	**(3/0/0)** $+E_M$ $+E_P$ $+E_M$	
c)	**”Ett islamiskt år är 32/33 av ett gregorianskt år.”** Ger någon motivering om än knapphändig. Tydlig motivering. *Bedömda elevarbeten se sid 30.*	**(0/2/2)** $+C_M+C_R$ $+A_M+A_R$	
d)	**År 20526** Påbörjad lösning, t.ex. satt *M* =*H* eller påbörjad prövning. Lösning med godtagbart svar. Valt och använt algebraisk lösningsmetod. *Bedömda elevarbeten se sid 31.*	**(0/2/2)** $+C_{PL}$ $+C_P$ $+A_P+A_{PL}$	

Bedömda elevarbeten Del I

Bedömda elevarbeten till uppgift 10

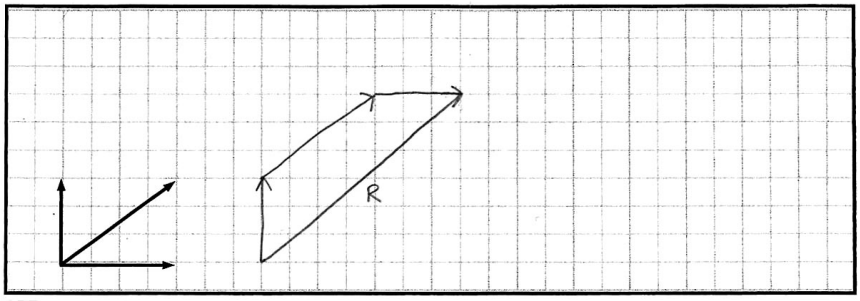

Elevarbete 1

1/0/0

	E	C	A
B			
P	X		
Pl			
M			
R			
K			

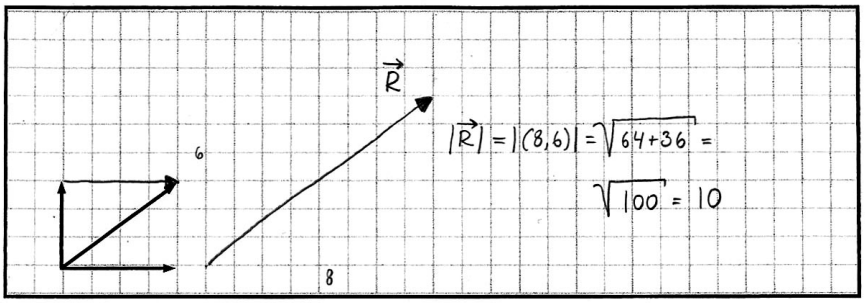

Elevarbete 2

1/1/0

	E	C	A
B			
P	X	X	
Pl			
M			
R			
K			

Kommentar: Redovisar inte varifrån värdena 6 och 8 kommer.

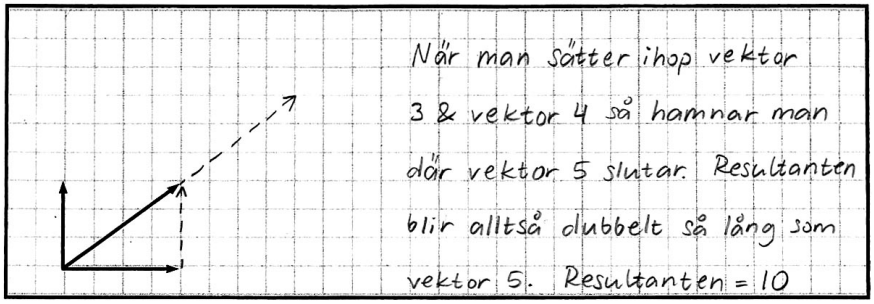

Elevarbete 3

1/1/1

	E	C	A
B			
P	X	X	
Pl			
M			
R			
K			X

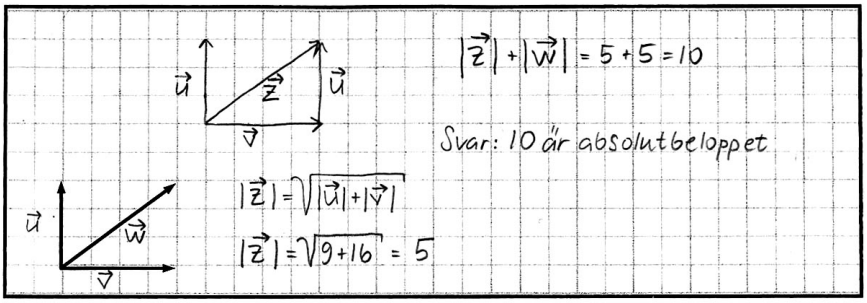

Elevarbete 4

1/1/1

	E	C	A
B			
P	X	X	
Pl			
M			
R			
K			X

Bedömda elevarbeten till uppgift 12 (Endast motiveringen visas här.)

Elevarbete 1 $2x+3$ x kan vara 3 då blir det $6+3=9$ medans $x+2$ x kan vara 9 då blir $9+2=11$. Det beror helt enkelt på vad värdet på x är.	0/0/0 E C A B P Pl M R K
Elevarbete 2 om x tex är mindre än -1 så är x+2 Större, annars tvärt om. Kommentar: Ofullständig motivering som endast anger en skärningspunkt, men som inte visar att uttryckens värden skiljer sig.	0/1/0 E C A B X P Pl M R K
Elevarbete 3 $2x+3 = x+2$ Två linjära som skär $2x-x = 2-3$ varandra. $x = -1$ Därför. Kommentar: Visar skärningspunkten, men visar inte att uttryckens värden skiljer sig för övriga värden.	0/1/0 E C A B X P Pl M R K
Elevarbete 4 för om x är positivt är det vänstra större men om x är mindre än -2 blir det högra större ex. $x=4$ $\underline{2\cdot 4+3=11}$ $4+2=6$ $x=-3$ $2\cdot -3+3=-3$ $\underline{-3+2=-1}$ Kommentar: Motiverar sitt val genom att visa två fall som utesluter övriga alternativ.	0/1/1 E C A B X P X Pl M R K
Elevarbete 5 $x=-5$ $x=5$ $2x+3$ $x+2$ $2\cdot(-5)+3$ $-5+2$ $2\cdot 5+3$ $5+2$ $-7<-3$ $13>7$ Kommentar: Motiverar sitt val genom att visa två fall som utesluter övriga alternativ.	0/1/1 E C A B X P X Pl M R K

Bedömda elevarbeten Del II

Bedömda elevarbeten till uppgift 14

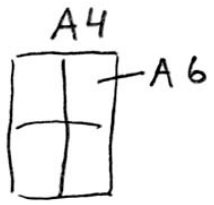

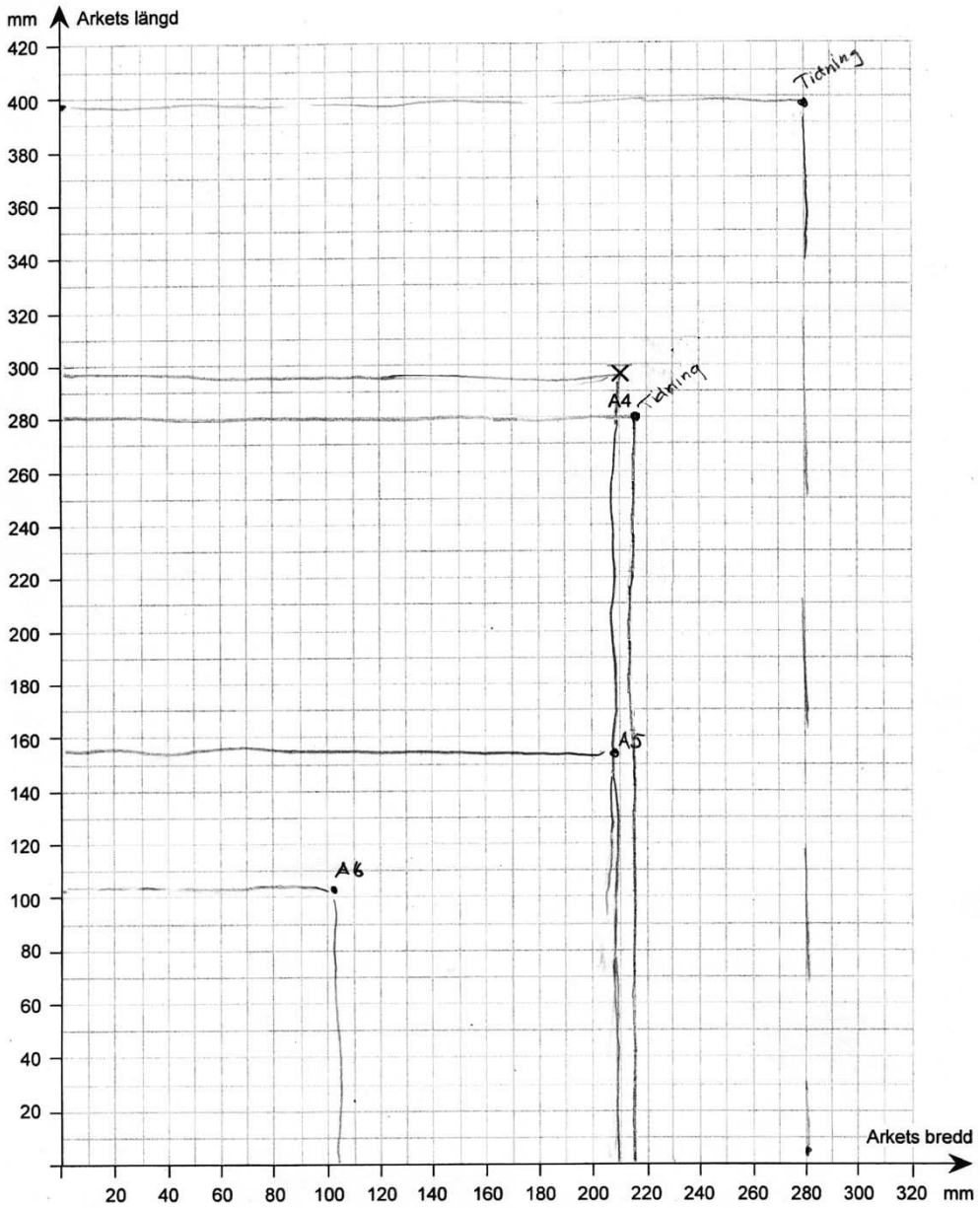

Elevarbete 1

- 4 st

- $210 \cdot 2 = 420$

  $297 \cdot 2 = 594$

  $420 \cdot 594 = 249480 \text{ mm}^2$

- A4 ø A5 har samma bredd $\boxed{\frac{A5}{A5}} = A4$

Bedömning

Förmågor	E	C	A	Poäng	Motivering
Begrepp					
Procedur	X			1/0/0	
Problemlösning	X			1/0/0	
Modeller					
Resonemang					
Kommunikation					
Summa				2/0/0	

- Svar: Det får plats 4 stycken A6 på ett A4. För att få ut hur varje ark varierar sig med det andra som tex A4, A5, A6 så kan man utgå från A4, för det är det normala pappret.

  A5 är hälften av A4, men bara hälfen på längden.

  A6 däremot är hälften både på längden och bredden.

  Det följer ett visst mönster.

- Svar: Jag utgår från mina beräkningar i uppgift A. Räknar vidare det, utvecklade dem. A3 är dubbelt så brett som A4. A2 dubbelt så stort som A3. A1 är dubbelt så stort på bredden som A2 A0 är dubbelt så stort som A1.

  Alltså är A0 = 3360 mm brett och 1188 mm långt.

  Uträkning: A4 = 210 mm x 297 mm (tog bredden först)

  A3 = (210 · 2 = 420) x 297

  A2 = (420 · 2 = 840) (297 · 2 = 594)

  A1 = (840 · 2 = 1680) · 594

  A0 = (1680 · 2 = 3360) (594 · 2 = 1188)

- Svar: Jag drar samma slutsatser som i uppgift A. Varje ark ökar/minskar först 1 gång i hälften av längden. Nästa minskar/ökar dubbla längden och bredden.

  De jämna siffrorna på arken (A2, A4, A6..) dubbleras.

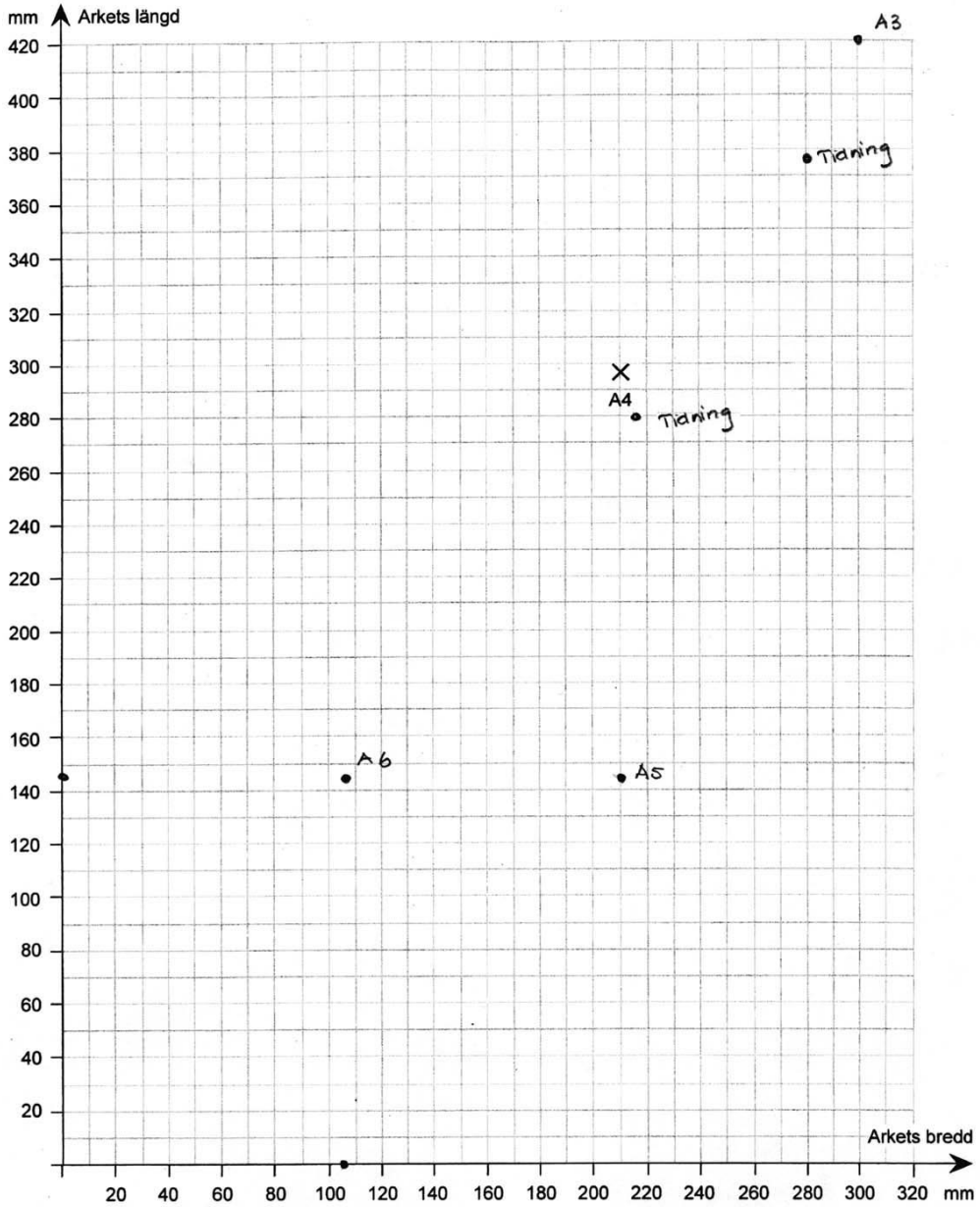

- Tidningarna följer inte mitt mönster. Tryon Daily Bulletin är lite mindre än ett A4

Bedömning

Förmågor	E	C	A	Poäng	Motivering
Begrepp					
Procedur	X X			2/0/0	A-serien är korrekt beskriven även om ett räknefel finns.
Problemlösning	X			1/0/0	
Modeller					
Resonemang	X			1/0/0	
Kommunikation					
Summa				4/0/0	

Elevarbete 3

- 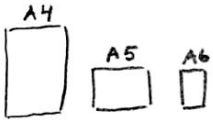

Svar: Det får plats 4 st A6 i en A4.

- A4 area = 210 mm • 297 mm = 62370 mm^2

  På ett A0 ger det 4 A4 or

  62370 · 4 = 249480 mm^2 A0 area = 24,9 mm^2

	bredd	längd	
A6	105 mm	148,5 mm	210/2 = 105 297/2 = 148,5
A5	148,5 mm	210 mm	297/2 = 148,5
A4	210 mm	297 mm	Måtten redan utsatta
A3	297 mm	420 mm	210·2 = 420

  Slutsats Ju mindre arken blir desto mindre skillnad är det mellan måtten. En A6 är närmare måtten på en A5 än vad en A4 är en A3. Alla följer en rak linje så värdena ökar lika mycket hela tiden och dom ökar jämnt. Alla har samma form.

- Metro och Svenska Dagbladet trycks i ett format som inte är lika stort som A3. Det har samma form som de andra men dom är mindre.

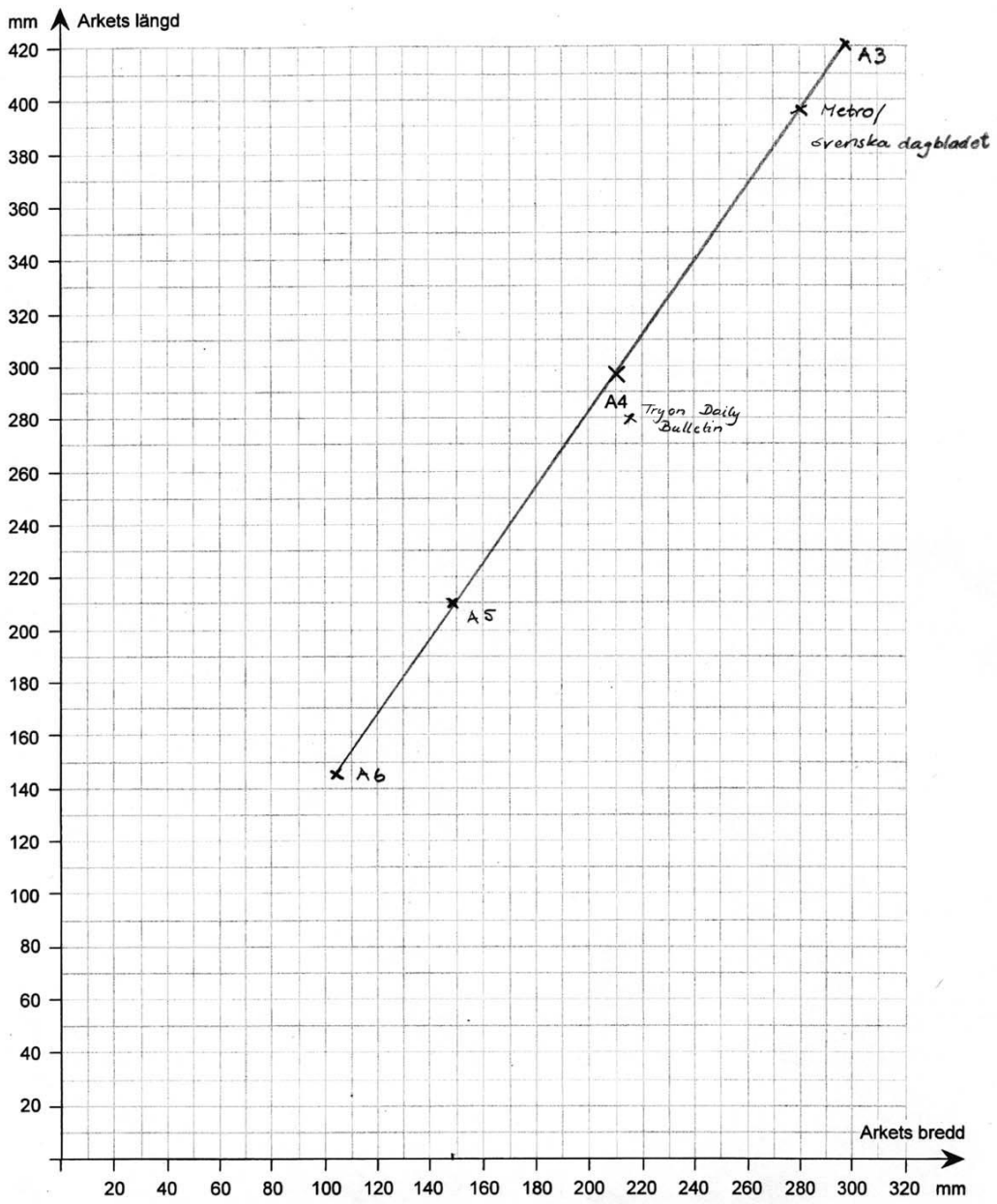

- 215 mm × 280 mm

  Denna tidning trycks i ett annorlunda format. Den håller inte linjen och ser därför inte likadan ut som dom andra tidningarna.

Bedömning

Förmågor	E	C	A	Poäng	Motivering
Begrepp					
Procedur	X X			2/0/0	
Problemlösning	X			1/0/0	
Modeller		X		0/1/0	
Resonemang	X	X		1/1/0	
Kommunikation		X		0/1/0	
Summa				4/3/0	

Elevarbete 4

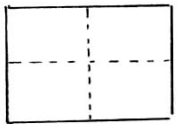

- Det får plats 4 st A6 på ett A4 ark $\frac{A4}{2} = A5$ $\frac{A5}{2} = A6$

Hela = A4 Halva = A5 1/4 = A6

- A0 har storleken 997920 mm^2

A4 = $210 \cdot 297\ mm^2 = 62370\ mm^2$

A3 = $420 \cdot 297\ mm^2 = 124740\ mm^2$

A2 = $420 \cdot 594\ mm^2 = 249480\ mm^2$

A1 = $594 \cdot 840\ mm^2 = 498960\ mm^2$

A0 = $840 \cdot 1188\ mm^2 = 997920\ mm^2$

Jag tog först och skrev upp A4 arkets mått. Sen tog jag dess kortaste sida gånger två och sedan det tal jag fick ut gånger dess längd. På så sätt fick jag fram A3 arkets mått. Sen gjorde jag lika med det och fortsatte tills jag kom till A0 arkets storlek.

- När pappret blir mindre, alltså när numret efter A:t ökar, så blir pappret som var numret innans bredd blir nästas längd och bredden blir längden genom två.

Ex A4 210×297 A5: $\frac{297}{2} \times 210 = 148{,}5 \times 210$

Linjen är proportionell. Längd och bredd är proportionella

När pappret blir större och siffran efter A:t blir mindre så blir längden på det större pappret den mindres bredd gånger 2 och dess bredd blir arket som den mindres längd. Ex A: 210×297 A3: $297 \times 210 \times 2 = 297 \times 420$

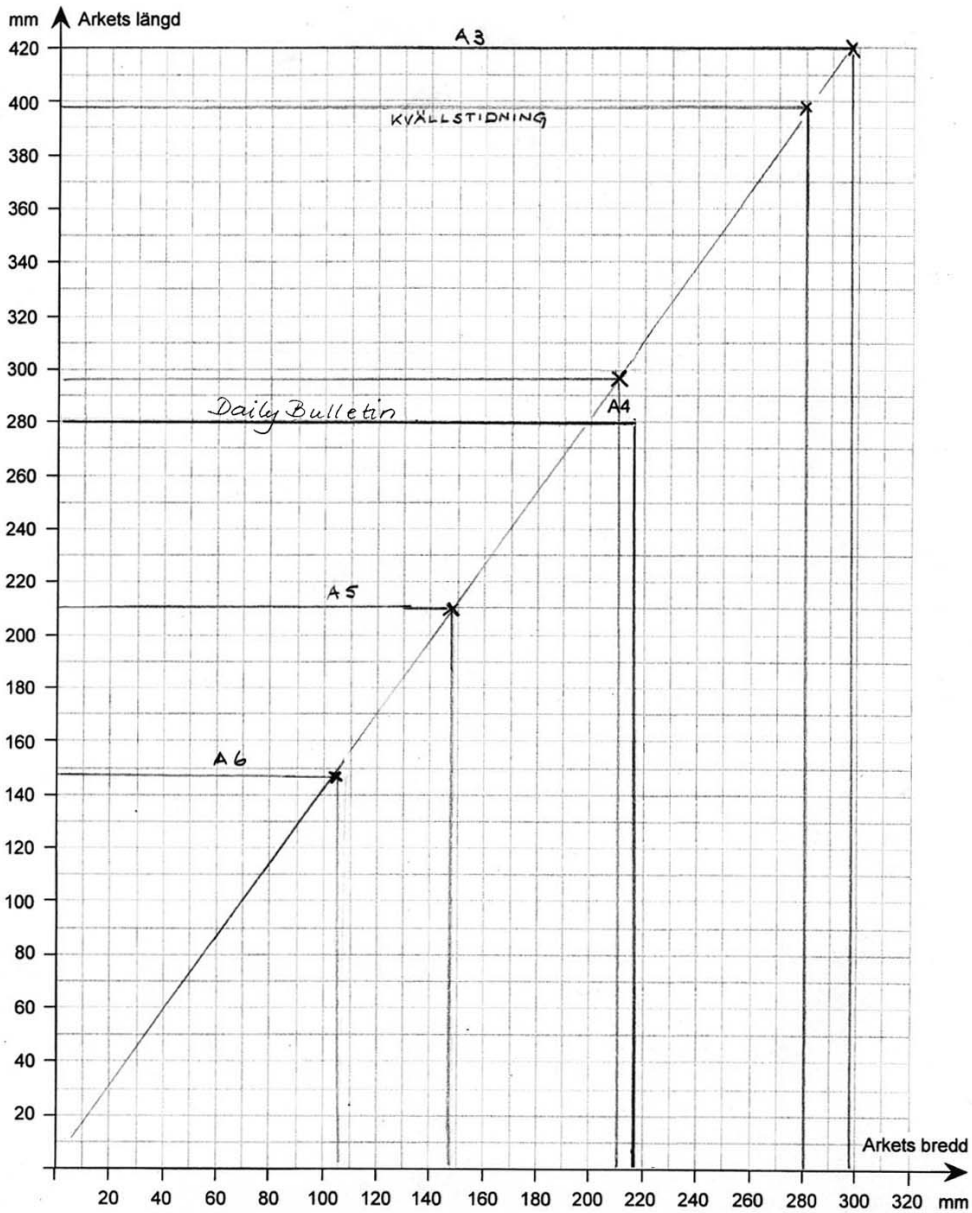

- Kvälltidningarna ligger efter samma linje som har samma lutning de är proportionella. De har likadana längd: bredd förhållande som de andra (A4, A6, A3)

Daily Bulletin ligger ej efter samma linje som de andra. Den har inte samma längd: bredd förhållande.

Bedömning

Förmågor	E	C	A	Poäng	Motivering
Begrepp					
Procedur	X X			2/0/0	
Problemlösning	X	X		1/1/0	
Modeller		X		0/1/0	
Resonemang	X	X		1/1/0	
Kommunikation		X		0/1/0	
Summa				4/4/0	

Elevarbete 5

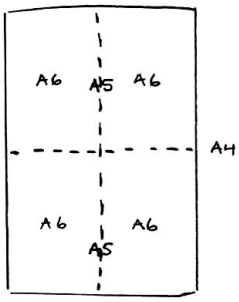

- $A4 = x$

$A5 = \frac{x}{2}$

$A6 = \frac{\frac{x}{2}}{2} = \frac{x}{4}$

På ett A4-papper får 4A6-papper plats.

För att få veta det tog jag tänkte jag $2^{x_1 - x_2}$ där x_2 är siffran för formatet (nya) och x_1 siffran för det ursprungliga formatet.

- 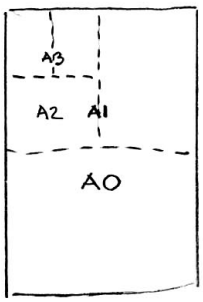

$A_{A0} = A_4 \cdot 16$

$A_{A4} = 21 \cdot 29{,}7\,cm^2 =$

$= 623{,}7\,cm^2 =$

$= 6{,}237\,dm^2$

$2^{4-0} = 16$

Formatet har 16x större area än A4, enligt min formel ($2^{x_1 - x_2}$)

Jag kollade också att den stämde genom en bild

$A_{A0} = 6{,}237 \cdot 16 = 99{,}792\ dm^2$

A4	Längd	297 mm
	Bredd	210 mm
A3	Längd	$210 \cdot 2 = 420$ mm
	Bredd	297 mm
A5	Längd	210 mm
	Bredd	148,5 mm
A6	Längd	148,5 mm
	Bredd	$\frac{210}{2} = 105$ mm

Längden = Bredden för storleken större

Bredden = Längden för storleken större genom två

Kvoten för längden genom bredden ska alltid bli $\approx 1{,}414\ldots$

- Längden är proportionell mot bredden och arean ökar med större steg, ju större arket blir. Förhållandet är alltid lika.

- Jag drar slutsatsen att kvällstidningarna använder samma förhållande mellan längd och bredd.

$\frac{\text{Längd}}{\text{Bredd}} = 1{,}414\ldots$

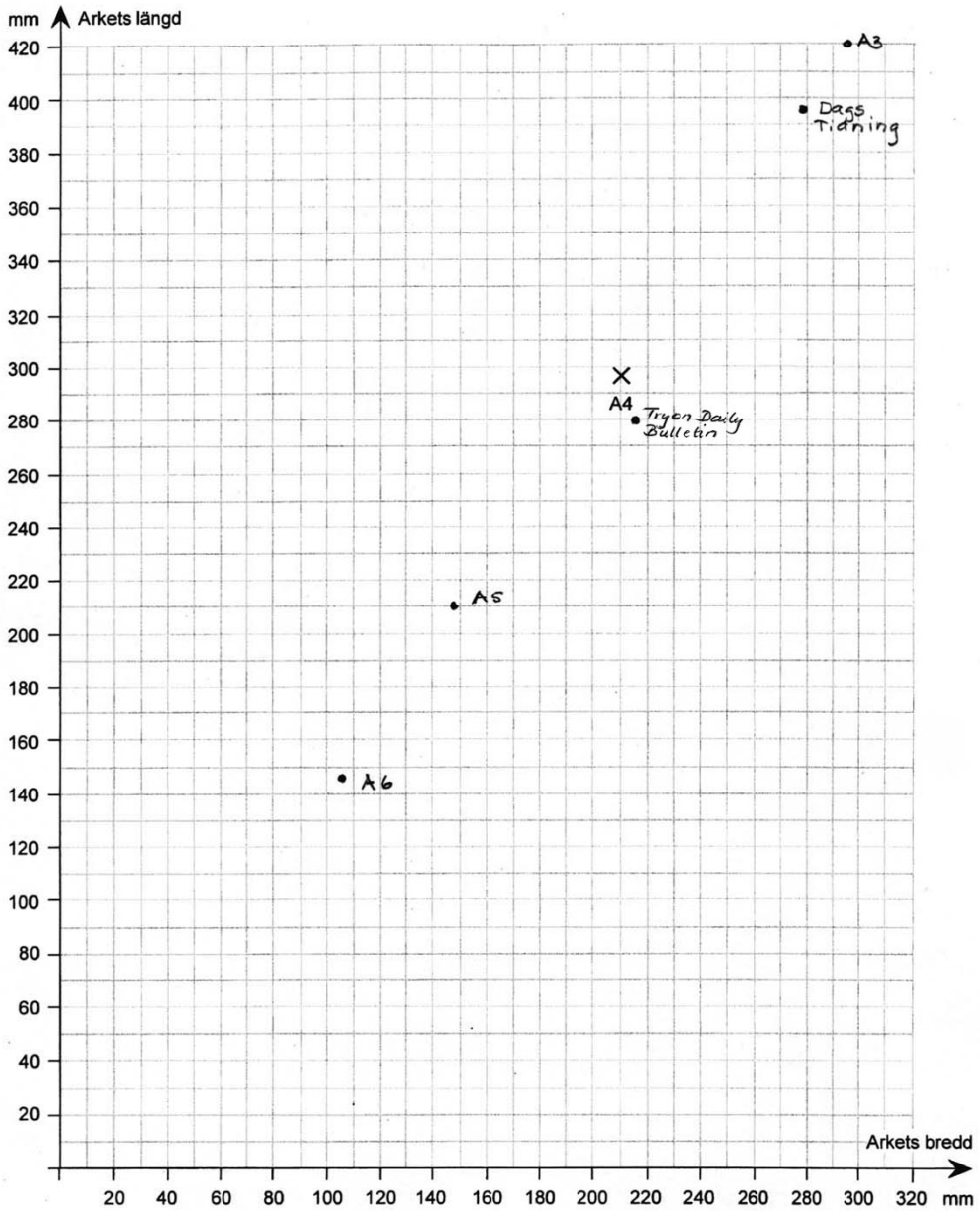

Tryon Daily Bulletin använder sig inte av samma förhållande som många andra kvällstidningar följer.

Bedömning

Förmågor	E	C	A	Poäng	Motivering
Begrepp					
Procedur	X X			2/0/0	
Problemlösning	X	X	X	1/1/1	Skapar algebraisk formel för A-serien.
Modeller		X		0/1/0	Visar inte att förhållandet är konstant.
Resonemang	X	X		1/1/0	
Kommunikation		X		0/1/0	
Summa				4/4/1	

Elevarbete 6

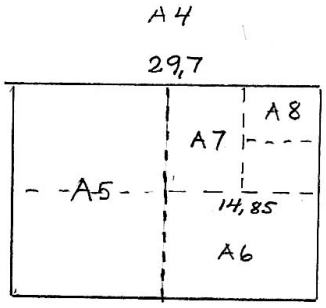

(cm)

- Det får plats fyra stycken A6 på ett A4.

- Eftersom arean hela tiden fördubblas så är
  A3 = 2st A4 , A2 = 4st A4 , A1 = 8st A4
  A0 = 16st A4

  Arean på ett A4 = $29{,}7 \cdot 21{,}0\ cm^2 = 623{,}7\ cm^2$

  A0 = $16 \cdot 623{,}7\ cm^2 = 9979{,}2\ cm^2 \approx 0{,}9979\ m^2 \approx 1\ m^2$

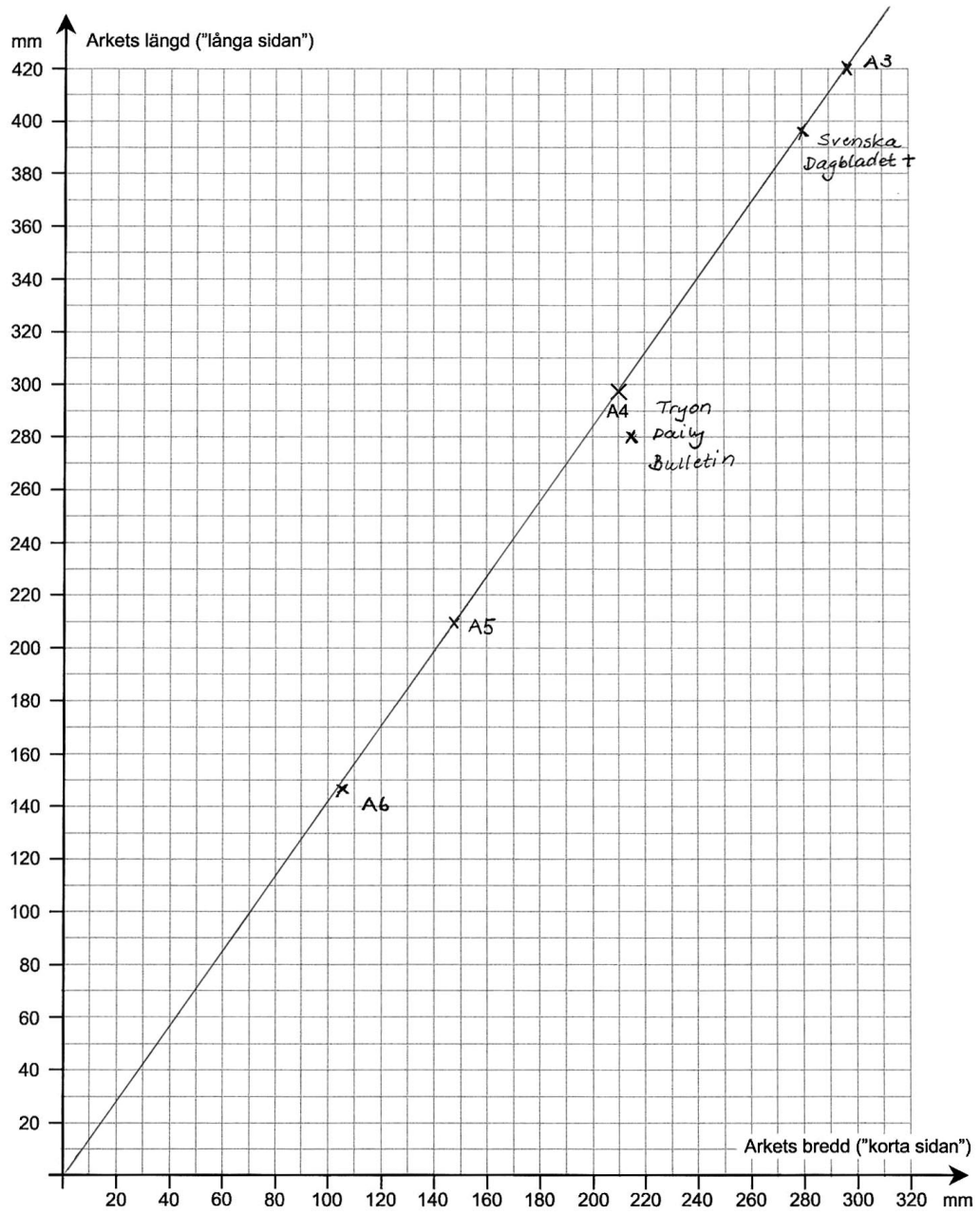

- Diagrammet visar att alla ark-mått ligger på en rät linje genom origo vilket betyder att förhållandet mellan längd och bredd på alla arken är lika stort.

  A6 : $\frac{14{,}85}{10{,}5} \approx 1{,}41428\ldots$

  A5 : $\frac{21{,}0}{14{,}85} = 1{,}41414\ldots$

  A4 : $\frac{29{,}7}{21{,}0} = 1{,}41428\ldots$

  A3 : $\frac{42{,}0}{29{,}7} = 1{,}41414\ldots$

  Linjens ekv : $y = 1{,}414 \cdot x$

- Metro och Svenska Dagbladet ligger på linjen och därför samma förhållande mellan längd och bredd.
  Tryon Daily Bulletin ligger <u>inte</u> på samma räta linje som A-serien. Alltså är inte förhållandet mellan längd och bredd samma.

Bedömning

Förmågor	E	C	A	Poäng	Motivering
Begrepp					
Procedur	X X			2/0/0	
Problemlösning	X	X	X	1/1/1	
Modeller		X	X	0/1/1	
Resonemang	X	X		1/1/0	
Kommunikation		X	X	0/1/1	
Summa				4/4/3	

Bedömda elevarbeten Del III

Bedömda elevarbeten till uppgift 17

Elevarbete 1

1/0/0

	E	C	A
B			
P	X		
Pl			
M			
R			
K			

$1 \to 3 \quad 2 \to 5 \quad 3 \to 6$

$3 \to 1 \quad 5 \to 2 \quad 6 \to 3$

differensen mellan de övre möjliga slagen.
2 tärningar = 12 olika sidor tärningarna kan hamna på. 6 möjliga slag som det blir differensen tre.

$\frac{6}{12} = \frac{1}{2}$

Kommentar: Visat olika sätt att få fram differensen tre.

Elevarbete 2

1/1/0

	E	C	A
B			
P	X		
Pl			
M			
R			
K		X	

Tärningskombinationer

6	1,6	2,6	3,6	4,6	5,6	6,6
5	1,5	2,5	3,5	4,5	5,5	6,5
4	1,4	2,4	3,4	4,4	5,4	6,4
3	1,3	2,3	3,3	4,3	5,3	6,3
2	1,2	2,2	3,2	4,2	5,2	6,2
1	1,1	2,1	3,1	4,1	5,1	6,1
	1	2	3	4	5	6

Differensen 3: $\frac{3}{36} = \frac{1}{12}$

Kommentar: Visat utfallsrummet och redovisar tydligt, men innehåller endast tre av sex möjliga fall.

Elevarbete 3

1/2/0

	E	C	A
B			
P	X	X	
Pl			
M			
R			
K		X	

$\text{Sannolikhet} = \frac{\text{antal önskade utfall}}{\text{antal möjliga utfall}}$

antal möjliga utfall: $6 \cdot 6 = 36$

antal önskade utfall: 1-4, 2-5, 3-6, 4-1, 5-2, 6-3

6 st önskade utfall (differensen 3)

Sannolikhet: $\frac{6}{36} = \frac{1}{6}$

Svar: Sannolikheten att differensen mellan de två tärningarna blir 3 är $\frac{1}{6}$.

Bedömda elevarbeten till uppgift 19

Elevarbete 1 Jag antar att sidan hade 100 besökare i början $100 \cdot 1{,}18 = 118$ $\quad$ $118 \cdot 1{,}18 \approx 139$ Kommentar: Påbörjad lösning som innehåller en upprepad procentuell förändring.	1/0/0 E C A B X P Pl M R K
Elevarbete 2 $1{,}17 \cdot 1{,}17 = 1{,}3689 \approx 1{,}37$ $1{,}37 \cdot 100 = 137$ Den årliga ökningen är 17% Kommentar: Lösning med godtagbart svar. I elevarbetet redovisas inte hur värdet på förändringsfaktorn bestämts.	1/1/0 E C A B X P X Pl M R K
Elevarbete 3 $\sqrt{1{,}37} \approx 1{,}1705$ Svar: 17,05 % Kommentar: Effektiv lösningsmetod med godtagbart svar.	1/1/1 E C A B X P X X Pl M R K
Elevarbete 4 Total ökning = 37% på 2 år ökat lika mycket båda åren hur mycket ökar det per år? ff = 1,37 $x^2 = 1{,}37$ $x = 1{,}170469...$ kontrollräknar $1{,}170469^2 = 1{,}37$ Svar: ökat med 17% båda åren. Kommentar: Effektiv lösningsmetod med godtagbart svar.	1/1/1 E C A B X P X X Pl M R K

Bedömda elevarbeten till uppgift 20

Elevarbete 1

1/0/0

	E	C	A
B	X		
P			
Pl			
M			
R			
K			

Talet är 362 880.

Detta eftersom $1 \cdot 2 \cdot 3 \cdot 4 \cdot 5 \cdot 6 \cdot 7 \cdot 8 \cdot 9 =$

$= 362880$

Elevarbete 2

1/1/0

	E	C	A
B	X	X	
P			
Pl			
M			
R			
K			

$1 \cdot 2 \cdot 3 \cdot 4 \cdot 5 \cdot 6 \cdot 7 \cdot 8 \cdot 9 = 362880$

Detta kan delas med alla talen.

$\frac{362880}{2 \cdot 4} = 45360$

Ett tal som är delbart med 8 är delbart med 2 och 4.

$\frac{45360}{3} = 15120$

Ett tal som är delbart med 9 är delbart med 3.

Svar: 15120 är det lägsta talet.

Elevarbete 3

1/1/2

	E	C	A
B	X	X	
P			
Pl			X
M			
R			X
K			

$1 \cdot \cancel{2} \cdot \cancel{3} \cdot \cancel{4} \cdot 5 \cdot \cancel{6} \cdot 7 \cdot 8 \cdot 9$

Kan du dela med 8 kan du dela med 2 och 4.

Kan du dessutom dela med 9 kan du dela med 3 och 6

$5 \cdot 7 \cdot 8 \cdot 9 = 2520$

Svar: 2520

Bedömda elevarbeten till uppgift 21

Elevarbete 1

1/0/0

	E	C	A
B			
P			
Pl			
M			
R	X		
K			

Anna har tagit trianglarna i ett hörn som redan finns, medan Erik "skapade" ett nytt hörn. Då måste han ta bort en triangels summa dvs. 180°.

Kommentar: Beskriver Annas och Eriks lösningar.

Elevarbete 2

1/1/0

	E	C	A
B			
P			
Pl			
M			
R	X	X	
K			

Anna har delat upp sexhörningen i fyra trianglar. Eftersom alla har en vinkelsumma av 180° multiplicerade hon därför 4 med 180° = 720°

Erik har delat upp sin sexhörning i 5 trianglar och därmed fått en för mycket. Därför måste han först multiplicera 5·180 och sedan subtrahera bort en triangel.
5·180 − 180 = 720°

Kommentar: Analyserar Annas lösning.

Elevarbete 3

1/1/1

	E	C	A
B			
P			
Pl			
M			
R	X	X	X
K			

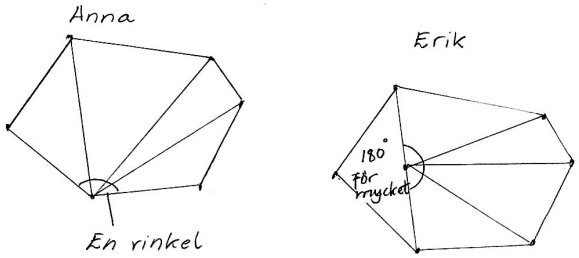

Anna har delat in månghörningen i trianglar genom att dra streck ifrån tre hörn ner till samma hörn. En av trianglarnas vinklar samlas då i samma hörn och det blir 4 trianglar. Eftersom vinkelsumman av en triangel är 180° kan hon enkelt (4·180°) räkna ut månghörningens vinkelsumma (720°)

Erik har delat in månghörningen i 5 trianglar, där alla samlas i mitten av månghörningen. De samlas alltså inte i ett av hörnen. Det blir en vinkel för mycket. Han måste därför ta −180°.

Bedömda elevarbeten till uppgift 23c

Elevarbete 1

0/2/0

	E	C	A
B			
P			
Pl			
M		X	
R		X	
K			

$$\frac{33}{32} = 1,0315$$

På ett år i svenska kalendern går det 1,0315 år på den islamiska.

Kommentar: Tolkar kvoten som ett förhållande mellan längden på åren. Knapphändigt motiverat.

Elevarbete 2

0/2/2

	E	C	A
B			
P			
Pl			
M		X	X
R		X	X
K			

Ett islamiskt år är 32/33 av ett gregorianskt år. Därför måste man ha med detta i formeln

$$\frac{365}{33} \cdot 32 \approx 354$$

Kommentar: Tolkar kvoten som ett förhållande mellan längden på åren och visar att det stämmer.

Elevarbete 3

0/2/2

	E	C	A
B			
P			
Pl			
M		X	X
R		X	X
K			

Det är sambandet mellan årets dagar i de båda kalendrarna.

$$\frac{365}{354} \approx 1,031\ldots \qquad \frac{33}{32} \approx 1,031\ldots$$

Det behövs för att formeln ska bli komplett eftersom det är olika antal dagar per år i kalendrarna.

Kommentar: Tolkar kvoten som ett förhållande mellan längden på åren och visar att det stämmer.

Bedömda elevarbeten till uppgift 23d

Elevarbete 1

0/2/0

	E	C	A
B			
P		X	
Pl		X	
M			
R			
K			

H = M Vilket år?

$$\frac{33(3000-622)}{32} = \frac{99000-20526}{32} =$$

$$= \frac{78474}{32} = 2452{,}3125 \quad \text{osv.} \rightarrow$$

Svar: Genom att jag testat mig fram kom jag fram till att år 20526 blir det år då kalendrarna är på samma år.

Kommentar: Godtagbar lösning med prövning med ett godtagbart svar.

Elevarbete 2

0/2/2

	E	C	A
B			
P		X	X
Pl		X	X
M			
R			
K			

d) $H = \frac{33(M-622)}{32}$

$H = X \qquad M = X$

$$X = \frac{33(X-622)}{32}$$

$$32X = 33X - 20526$$

$$X = 20526$$

Svar: Kalendrarna kommer visa samma årtal år 20526

Kravgränser

Maxpoäng
Detta prov kan ge maximalt 89 poäng fördelade på 30 E-poäng, 35 C-poäng och 24 A-poäng.

Provbetyget E
För att få provbetyget E ska eleven ha erhållit minst 20 poäng.

Provbetyget D
För att få provbetyget D ska eleven ha erhållit minst 32 poäng varav minst 11 poäng på lägst nivå C.

Provbetyget C
För att få provbetyget C ska eleven ha erhållit minst 44 poäng varav minst 20 poäng på lägst nivå C.

Provbetyget B
För att få provbetyget B ska eleven ha erhållit minst 54 poäng varav minst 7 poäng på nivå A.

Provbetyget A
För att få provbetyget A ska eleven ha erhållit minst 64 poäng varav minst 12 poäng på nivå A.

	Provbetyg E	**Provbetyg D**	**Provbetyg C**	**Provbetyg B**	**Provbetyg A**
Totalpoäng	Minst 20 poäng	Minst 32 poäng	Minst 44 poäng	Minst 54 poäng	Minst 64 poäng
Nivåkrav		Minst 11 poäng på lägst nivå C	Minst 20 poäng på lägst nivå C	Minst 7 poäng på nivå A	Minst 12 poäng på nivå A

Insamling av provresultat för matematik kurs 1c

Från och med höstterminen 2011 utför SCB (Statistiska centralbyrån) på uppdrag av Skolverket en totalinsamling av elevresultat. Information om denna totalinsamling utgår från SCB. Sista dag för insamlingen är den **15 juni**.

Förutom denna totalinsamling genomför provinstitutionen en urvalsinsamling. Denna insamling är nödvändig för att kunna utvärdera och utveckla de nationella kursproven. Genom att du och dina kollegor skickar in resultat kommer vi också att kunna publicera en rapport med resultat från vårens prov under hösten. Rapporten kommer att finnas tillgänglig på www.prim-gruppen.se.

Urvalsinsamlingen

1. Gå in på www.prim-gruppen.se och klicka på länken **Resultatinsamling kurs 1 vt 2012** som du finner under rubriken Resultatinsamlingar högst upp på sidan.
2. Skapa ett konto. När du skapar ett konto skriver du **go12ss** i rutan för **provkod**.
3. Fyll i lärarenkäten.
4. Fyll i några bakgrundsdata samt elevresultat för **elever födda den 9:e, 19:e, 25:e och 29:e i varje månad** i den undervisningsgrupp som genomfört provet.
5. Skicka en kopia av bedömda elevlösningar för **elever födda den 9:e i varje månad** till:

Stockholms universitet
MND
PRIM-gruppen (Kurs 1)
106 91 Stockholm

När du skapat ett konto i resultatinsamlingen kan du när som helst logga in och återkomma till insamlingen för att registrera fler resultat. För att det ska vara möjligt att publicera en resultatrapport tidigt i höst måste vi ha alla resultat **senast den 20 juni 2012.**

Provsammanställning – Kunskapskrav

Del	Uppgift nr	Poäng			Begrepp			Procedurer			Problemlösning			Matematiska modeller			Matematiska resonemang			Kommunikation			E						C						A					
		E	C	A	E	C	A	E	C	A	E	C	A	E	C	A	E	C	A	E	C	A	B	P	Pl	M	R	K	B	P	Pl	M	R	K	B	P	Pl	M	R	K
I	1	1						1																1																
I	2	1						1																1																
I	3	2			1									1									1			1														
I	4		1						1																					1										
I	5	1	1					1	1															1						1										
I	6		1												1																1									
I	7		1						1																					1										
I	8		1						1																					1										
I	9			2			1						1																					1		1				
I	10	1	1	1				1	1													1		1						1										1
I	11		1	1		1				1																			1							1				
I	12		1	1									1					1														1				1				
I	13a		1			1																							1											
I	13b			2			1															1												1						1
II	14	4	4	3				2			1	1	1		1	1	1	1			1	1		2	1		1				1	1	1	1			1	1		1
III	15a	1						1																1																
III	15b	1	2			1		1													1			1					1					1						
III	16a	2						1			1													1	1															
III	16b	1	2			1		1				1												1					1		1									
III	17	1	2					1	1												1			1						1				1						
III	18		3						1			1									1									1	1			1						
III	19	1	1	1	1				1	1													1							1						1				
III	20	1	1	2	1	1							1						1				1						1								1		1	
III	21	1	1	1													1	1	1								1					1							1	
III	22a	2			1			1															1	1																
III	22b	1	1	2			1	1	1													1		1						1				1						1
III	23a	1									1														1															
III	23b	3						1						2										1		2														
III	23c		2	2											1	1		1	1												1	1					1	1		
III	23d		2	2					1	1		1	1																	1	1				1	1				
Muntligt		4	5	4				1	1		1	1	1				2	1	1		2	2		1	1		2			1	1		1	2			1		1	2
		30	35	24	4	5	3	15	11	3	4	5	6	3	3	2	4	5	4		6	6	4	15	4	3	4		5	11	5	3	5	6	3	3	6	2	4	6

Provsammanställning – Centralt innehåll

Del	Uppgift nr	Poäng			Taluppfattning aritmetik o algebra					Geometri					Samband o förändring					Sannolikhet o statistik		Problemlösning		
		E	C	A	A1	A2	A3	A4	A5	G1	G2	G3	G4	G5	F1	F2	F3	F4	F5	S1	S2	P1	P2	P3
I	1	1	0	0		X	X																	
I	2	1	0	0		X																		
I	3	2	0	0												X	X	X						
I	4	0	1	0		X			X															
I	5	1	1	0			X																	
I	6	0	1	0			X											X	X					
I	7	0	1	0		X			X															
I	8	0	1	0							X													
I	9	0	0	2			X	X	X															
I	10	1	1	1							X	X												
I	11	0	1	1		X	X																	
I	12	0	1	1			X	X					X											
I	13a	0	1	0			X										X	X	X					
I	13bc	0	0	2													X	X						
II	14	4	4	3		X	X											X				X	X	
III	15a	1	0	0						X														
III	15b	1	2	0						X														
III	16a	2	0	0												X							X	
III	16b	1	2	0												X							X	
III	17	1	2	0		X															X			
III	18	0	3	0						X												X		
III	19	1	1	1		X			X						X	X								
III	20	1	1	2	X																	X		
III	21	1	1	1									X	X								X		
III	22a	2	0	0													X	X		X		X		
III	22b	1	1	2		X											X			X		X	X	
III	23a	1	0	0																		X	X	X
III	23b	3	0	0			X											X						
III	23c	0	2	2			X											X				X		X
III	23d	0	2	2					X													X	X	X
Muntligt		4	5	4		X									X	X				X		X	X	
		30/35/24			7/10/7					4/8/3					9/6/5					5/4/3		5/7/6		

Provprofil

		E	C	A
Begrepp	Del I	3	11, 13a	9, 13b
	Del II			
	Del III	19, 20, 22a	15b, 16b, 20	22b
	Muntligt			
Procedur	Del I	1, 2, 5, 10	4, 5, 7, 8, 10	11
	Del II	14, 14		
	Del III	15a, 15b, 16a, 16b, 17, 22a	17, 18, 19, 22b, 23d	19, 23d
		22b, 23b		
	Muntligt	M	M	
Problem-lösning	Del I			9, 12
	Del II	14	14	14
	Del III	16a, 23a	16b, 18, 23d	20, 23d
	Muntligt	M	M	M
Matematiska modeller	Del I	3	6	
	Del II		14	14
	Del III	23b, 23b	23c	23c
	Muntligt			
Matematiska resonemang	Del I		12	
	Del II	14	14	
	Del III	21	21, 23c	20, 21, 23c
	Muntligt	M, M	M	M
Kommuni-kation*	Del I			10, 13b
	Del II		14	14
	Del III		15b, 17, 18	22b
	Muntligt		M, M	M, M
		30	35	24

* Kommunikation på E-nivå antas vara en förutsättning för att erhålla förmågepoäng i övriga förmågor. Således prövas inte denna förmåga på E-nivå i enskilda uppgifter.

© Skolverket

PRIM
gruppen